Visit www.ncerthelp.com For All NCERT Solutions, CBSE Sample papers, Question, papers, Notes For Class 6 to 12

कोड नं. **59/3**
Code No.

रोल नं.
Roll No.

परीक्षार्थी कोड को उत्तर-पुस्तिका के मुख-पृष्ठ पर अवश्य लिखें ।

Candidates must write the Code on the title page of the answer-book.

- कृपया जाँच कर लें कि इस प्रश्न-पत्र में मुद्रित पृष्ठ **12** हैं ।
- प्रश्न-पत्र में दाहिने हाथ की ओर दिए गए कोड नम्बर को छात्र उत्तर-पुस्तिका के मुख-पृष्ठ पर लिखें ।
- कृपया जाँच कर लें कि इस प्रश्न-पत्र में **35** प्रश्न हैं ।
- **कृपया प्रश्न का उत्तर लिखना शुरू करने से पहले, प्रश्न का क्रमांक अवश्य लिखें ।**
- इस प्रश्न-पत्र को पढ़ने के लिए 15 मिनट का समय दिया गया है । प्रश्न-पत्र का वितरण पूर्वाह्न में 10.15 बजे किया जाएगा । 10.15 बजे से 10.30 बजे तक छात्र केवल प्रश्न-पत्र को पढ़ेंगे और इस अवधि के दौरान वे उत्तर-पुस्तिका पर कोई उत्तर नहीं लिखेंगे ।
- Please check that this question paper contains **12** printed pages.
- Code number given on the right hand side of the question paper should be written on the title page of the answer-book by the candidate.
- Please check that this question paper contains **35** questions.
- **Please write down the Serial Number of the question before attempting it.**
- 15 minutes time has been allotted to read this question paper. The question paper will be distributed at 10.15 a.m. From 10.15 a.m. to 10.30 a.m., the students will read the question paper only and will not write any answer on the answer-book during this period.

राजनीति विज्ञान

POLITICAL SCIENCE

निर्धारित समय : 3 घण्टे — *अधिकतम अंक : 100*

Time allowed : 3 hours — *Maximum Marks : 100*

Please Visit www.ncerthelp.com For All Videos Lectures of all Subjects

Visit www.ncerthelp.com For All NCERT Solutions, CBSE Sample papers, Question, papers, Notes For Class 6 to 12

(i) **सभी** प्रश्न अनिवार्य हैं ।

(ii) प्रश्न संख्या **1 – 10** तक **एक** अंक के हैं । इन प्रश्नों के उत्तर **20** शब्दों से अधिक नहीं होने चाहिए ।

(iii) प्रश्न संख्या **11 – 20** तक **दो** अंकों के हैं । इन प्रश्नों के उत्तर **40** शब्दों से अधिक नहीं होने चाहिए ।

(iv) प्रश्न संख्या **21 – 30** तक **चार** अंकों के हैं । इन प्रश्नों के उत्तर **100** शब्दों से अधिक नहीं होने चाहिए ।

(v) प्रश्न संख्या **31 – 35** तक **छः** अंकों के हैं । इन प्रश्नों के उत्तर **150** शब्दों से अधिक नहीं होने चाहिए ।

(vi) प्रश्न संख्या **22** मानचित्र पर आधारित प्रश्न है । इसके उत्तर अपनी उत्तर-पुस्तिका में लिखिए ।

General Instructions :

(i) ***All*** *questions are compulsory.*

(ii) *Questions number* ***1 – 10*** *are of* ***1*** *mark each. The answers to these questions should not exceed* ***20*** *words each.*

(iii) *Questions number* ***11 – 20*** *are of* ***2*** *marks each. The answers to these questions should not exceed* ***40*** *words each.*

(iv) *Questions number* ***21 – 30*** *are of* ***4*** *marks each. The answers to these questions should not exceed* ***100*** *words each.*

(v) *Questions number* ***31 – 35*** *are of* ***6*** *marks each. The answers to these questions should not exceed* ***150*** *words each.*

(vi) *Question number* ***22*** *is a map-based question. Write its answers in your answer-book.*

1. स्वतंत्र भारत के पहले आम चुनाव में कौन-सा राजनीतिक दल सबसे बड़े विरोधी दल के रूप में उभरा ? *1*

Which political party emerged as the largest opposition party in the first general election of free India ?

2. 'कांग्रेस सिंडीकेट' क्या था ? *1*

What was 'Congress Syndicate' ?

3. शाह जाँच आयोग के किसी एक निष्कर्ष का उल्लेख कीजिए । *1*

Mention any one finding of the Shah Commission of Inquiry.

4. ताड़ी-विरोधी आंदोलन कब और कहाँ शुरू हुआ ? $\frac{1}{2}+\frac{1}{2}=1$

When and where did the Anti-Arrack movement start ?

Please Visit www.ncerthelp.com For All Videos Lectures of all Subjects

Visit www.ncerthelp.com For All NCERT Solutions, CBSE Sample papers, Question, papers, Notes For Class 6 to 12

) का विस्तृत रूप लिखिए । 1

What is the full form of NFF ?

6. दक्षेस (SAARC) के किन्हीं दो सदस्य-राज्यों के नामों का उल्लेख कीजिए । $2\times\frac{1}{2}=1$

Mention the names of any two member-states of SAARC.

7. 'छुपा' की रणनीति से क्या अभिप्राय है ? 1

What is meant by the strategy of 'hide' ?

8. एमनेस्टी इंटरनेशनल का प्रमुख कार्य क्या है ? 1

What is the main function of Amnesty International ?

9. अवरोध किस प्रकार पारम्परिक सुरक्षा का एक तत्त्व है ? 1

How is deterrence a component of traditional security ?

10. पी.सी. महालनोबिस क्यों प्रसिद्ध था ? 1

What was P.C. Mahalanobis famous for ?

11. भारतीय संघ में देसी रजवाड़ों के विलय में सरदार पटेल की भूमिका का उल्लेख कीजिए । 2

State the role of Sardar Patel in the integration of Princely States into the Indian Union.

12. भारत के कुछ भूमि-सुधार असफल क्यों रहे ? 2

Why were some land-reforms not successful in India ?

13. भारत ने व्यापक परमाणु परीक्षण प्रतिबंध संधि (CTBT) पर हस्ताक्षर क्यों नहीं किए ? 2

Why did India not sign the Comprehensive Test Ban Treaty (CTBT) ?

14. पृथकतावाद और क्षेत्रवाद में अंतर स्पष्ट कीजिए । 2

Differentiate between separatism and regionalism.

15. भारत सरकार की किस कार्यवाही से मछुआरों के जीवन में एक बड़ा संकट खड़ा हो गया ? उन्होंने राष्ट्रीय स्तर पर कौन-सा संघ बनाया ? 1+1=2

Which action of the Government of India threatened the fish workers' lives in a big way ? Which organisation did they form at the national level ?

16. शीत युद्ध की परिभाषा लिखिए । 2

Define Cold War.

17. शॉक थेरेपी के किन्हीं दो परिणामों का उल्लेख कीजिए । $2\times1=2$

Mention any two consequences of Shock Therapy.

Please Visit www.ncerhelp.com For All Videos Lectures of all Subjects

Visit www.ncerthelp.com For All NCERT Solutions, CBSE Sample papers, Question, papers, Notes For Class 6 to 12

कोई एक उपाय लिखिए । 2

ay to overcome hegemony.

19. सार्क (SAARC) का विस्तृत रूप लिखिए । इसके सबसे छोटे दो सदस्य-देशों के नामों का उल्लेख कीजिए । *1+1=2*

Write the full form of SAARC. Mention the names of its two smallest member-countries.

20. भू-राजनीति की परिभाषा दीजिए । *2*

Define Geo-politics.

21. वैश्वीकरण की परिभाषा दीजिए । इसकी किन्हीं दो विशेषताओं का उल्लेख कीजिए । *2+(2×1)=4*

Define globalisation. Mention its any two characteristics.

22.

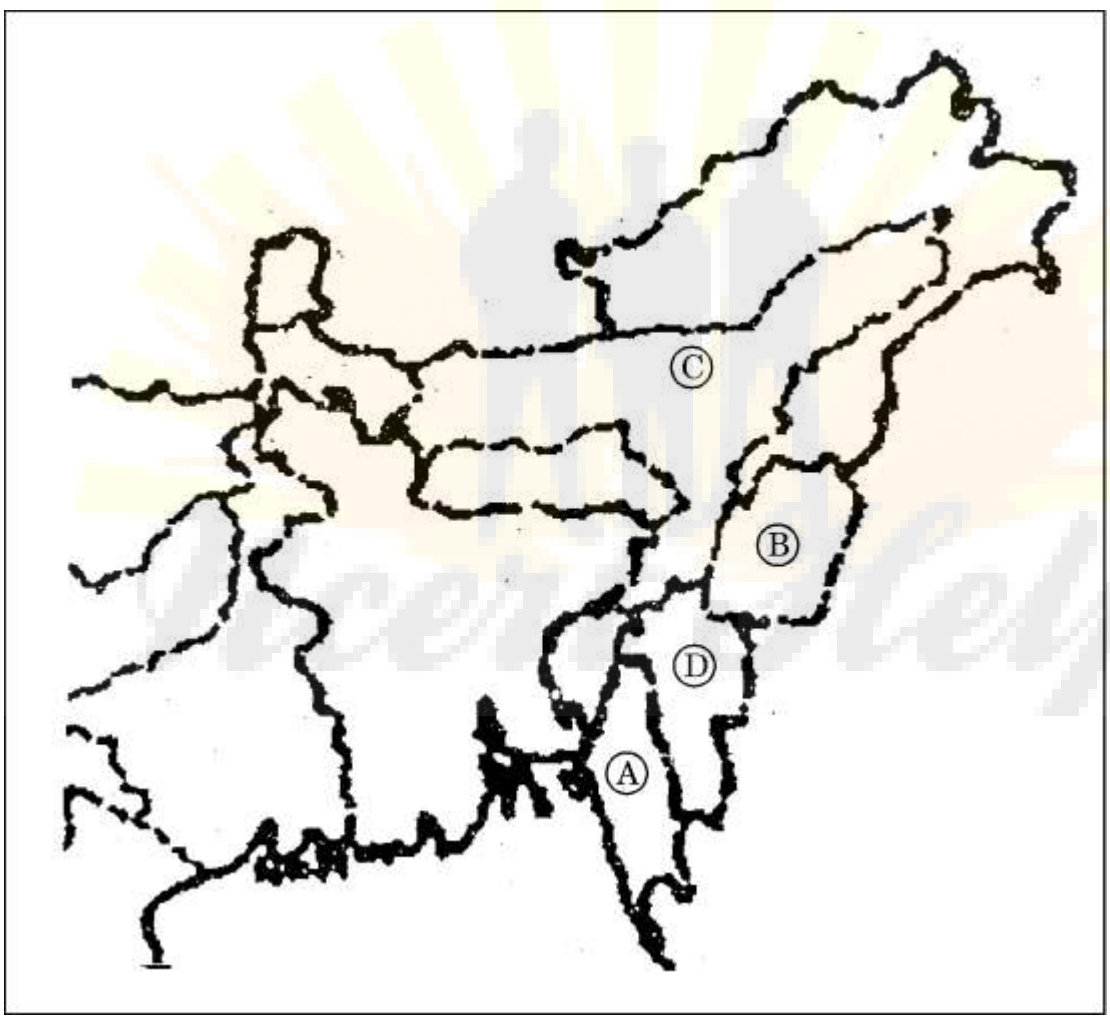

पूर्वोत्तर भारत के दिए गए राजनीतिक मानचित्र में, चार राज्यों को Ⓐ, Ⓑ, Ⓒ और Ⓓ द्वारा दर्शाया गया है । इन राज्यों को नीचे दी गई जानकारी के आधार पर पहचानिए तथा उनके सही नाम, क्रम संख्या तथा संबंधित अक्षर सहित, अपनी उत्तर पुस्तिका में लिखिए : *4×1=4*

Please Visit www.ncerhelp.com For All Videos Lectures of all Subjects

Visit www.ncerthelp.com For All NCERT Solutions, CBSE Sample papers, Question, papers, Notes For Class 6 to 12

'79 से 1985 तक 'विदेशियों' के विरुद्ध होने वाले आंदोलनों का सर्वोत्तम

(ii) यह राज्य स्वतंत्र भारत का वह प्रथम भाग था जहाँ सार्वभौमिक वयस्क मताधिकार के आधार पर 1948 में आम चुनाव हुआ ।

(iii) वह राज्य जहाँ राजीव गाँधी तथा लालडेंगा के बीच 1986 में शाँति समझौते पर हस्ताक्षर किए गए ।

(iv) इस राज्य का निर्माण 1960 में हुआ ।

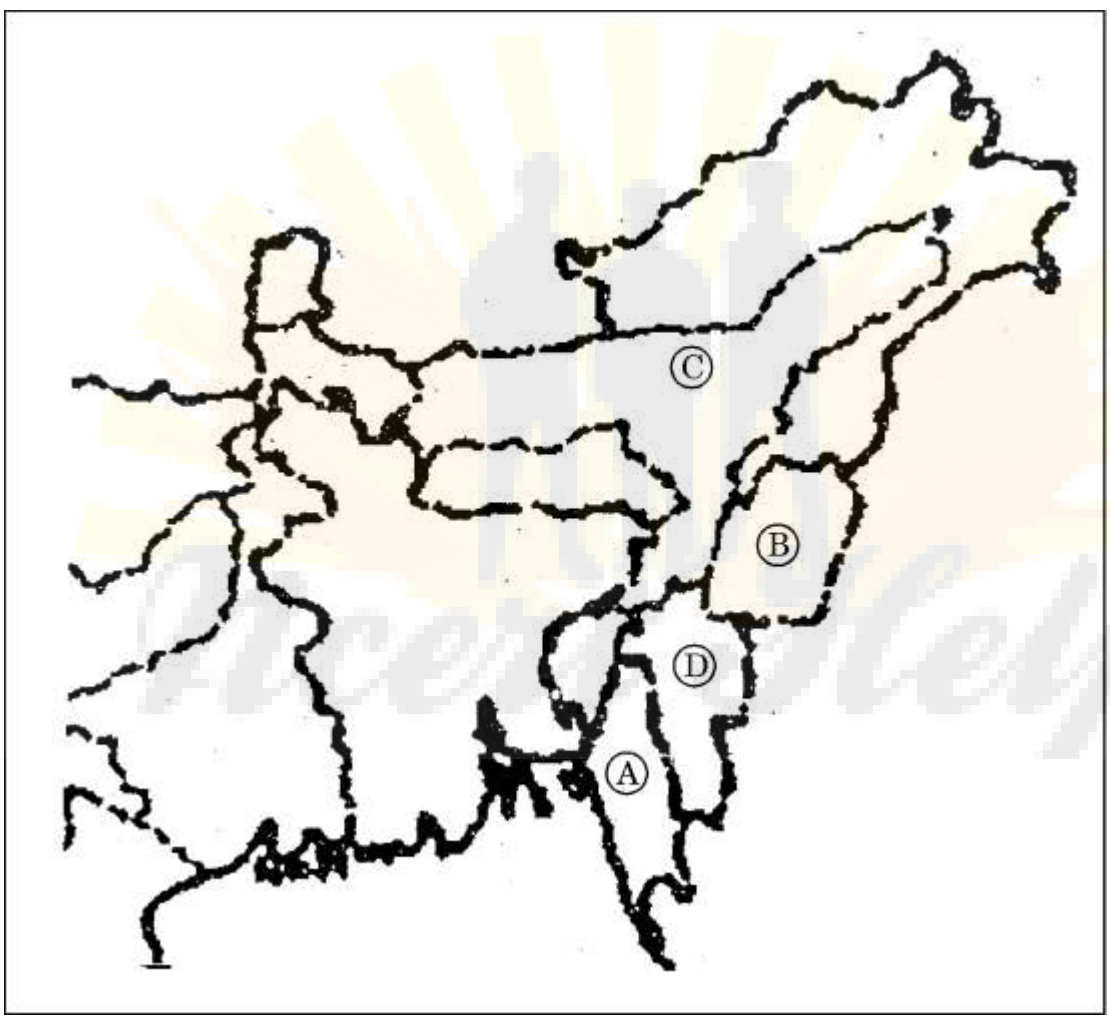

In the given political map of **North-East India**, four States are marked as Ⓐ, Ⓑ, Ⓒ and Ⓓ. Identify these with the help of information given below and write their correct names in the answer-book along with their serial numbers and the alphabets concerned :

Please Visit www.ncerthelp.com For All Videos Lectures of all Subjects

Visit www.ncerthelp.com For All NCERT Solutions, CBSE Sample papers, Question, papers, Notes For Class 6 to 12

is the best example of movements against the 'outsiders' from 1979 to 1985.

(ii) The State is the first part of free India where general elections were held in 1948 on the basis of universal adult franchise.

(iii) The State where Rajiv Gandhi and Laldenga signed a peace accord in 1986.

(iv) The State was created in 1960.

नोट : *निम्नलिखित प्रश्न केवल **दृष्टिहीन परीक्षार्थियों** के लिए, प्रश्न संख्या 22 के स्थान पर हैं ।*

Note : *The following questions are for the **BLIND CANDIDATES** only, in lieu of Question No. 22.*

निम्नलिखित प्रश्नों के उत्तर लिखिए : *4×1=4*

(i) पूर्वोत्तर भारत का कौन-सा राज्य 1979 से 1985 तक 'विदेशियों' के विरुद्ध होने वाले आंदोलनों का सर्वोत्तम उदाहरण है ?

(ii) कौन-सा राज्य, स्वतंत्र भारत का पहला भाग था जहाँ सार्वभौमिक वयस्क मताधिकार पर आधारित आम चुनाव 1948 में हुआ ?

(iii) 1986 में, राजीव गाँधी तथा लालडेंगा के बीच हुए शाँति समझौते का संबंध किस राज्य से है ?

(iv) पूर्वोत्तर भारत का कौन-सा राज्य 1960 में बनाया गया ?

Answer the following questions :

(i) Which State of the North-East India is the best example of movements against the 'outsiders' from 1979 – 1985 ?

(ii) Which State was the first part of free India where general elections on the basis of universal adult franchise were held in 1948 ?

(iii) Which State is related to the accord signed by Rajiv Gandhi and Laldenga in 1986 ?

(iv) Which State of the North-East was created in 1960 ?

Please Visit www.ncerthelp.com For All Videos Lectures of all Subjects

Visit www.ncerthelp.com For All NCERT Solutions, CBSE Sample papers, Question, papers, Notes For Class 6 to 12

के निर्माण के किन्हीं चार सिद्धान्तों (निर्धारकों) की व्याख्या कीजिए । *4×1=4*

Explain any four determinants of India's foreign policy.

24. 'ग्रैंड अलायंस' क्या था ? 1971 के चुनाव में इसकी क्या भूमिका थी तथा इसका क्या परिणाम निकला ? *1+2+1=4*

What was 'Grand Alliance' ? What role did it play in 1971 election and to what result ?

25.

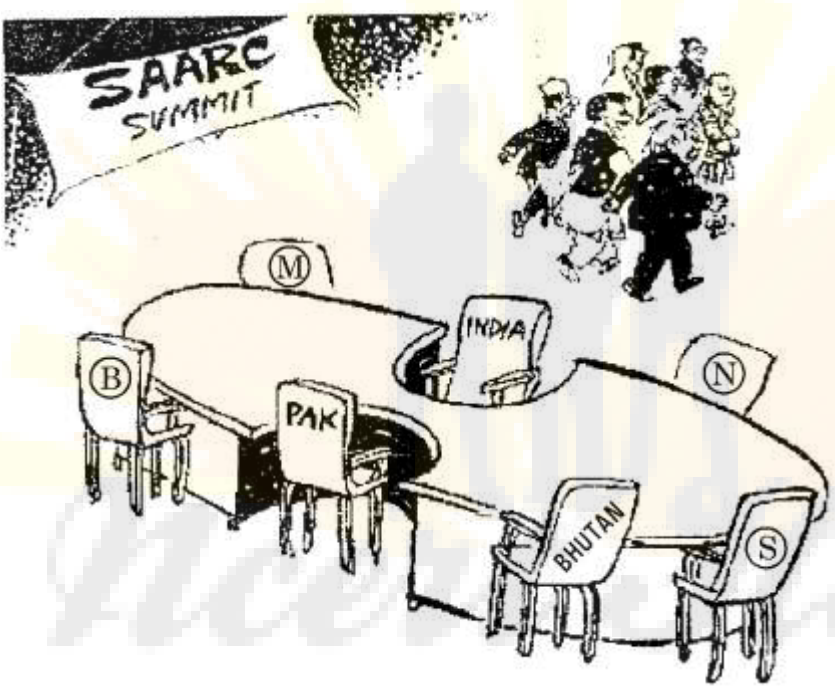

नीचे दिए गए कार्टून का ध्यानपूर्वक अध्ययन कीजिए तथा निम्नलिखित प्रश्नों के उत्तर लिखिए : *2+2=4*

(i) यह कार्टून दक्षिण एशिया में क्षेत्रीय सहयोग की प्रक्रिया में, भारत तथा पाकिस्तान की भूमिका के बारे में क्या दर्शाता है ?

(ii) Ⓑ, Ⓜ, Ⓝ तथा Ⓢ द्वारा अंकित कुर्सियाँ सार्क के बाकी चार सदस्य-देशों के लिए आरक्षित हैं । उनके नाम लिखिए ।

Please Visit www.ncerhelp.com For All Videos Lectures of all Subjects

Visit www.ncerthelp.com For All NCERT Solutions, CBSE Sample papers, Question papers, Notes For Class 6 to 12

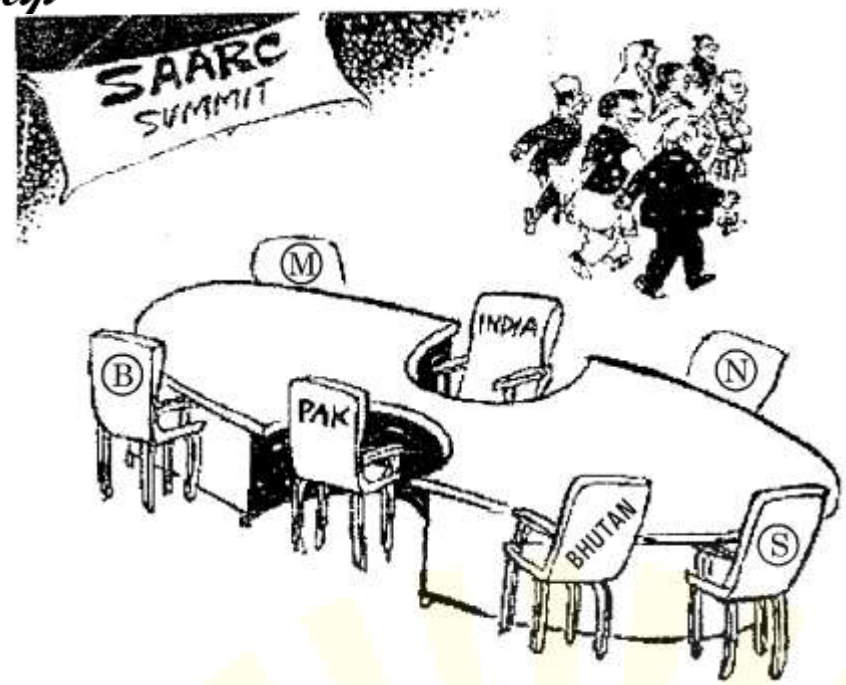

n given below carefully and answer the following questions :

(i) What does the cartoon tell you about the role of India and Pakistan in the process of regional cooperation in South Asia ?

(ii) The four chairs marked as (B), (M), (N) and (S) are reserved for the remaining four member-countries of SAARC. Write their names.

नोट : *निम्नलिखित प्रश्न केवल **दृष्टिहीन परीक्षार्थियों** के लिए, प्रश्न संख्या 25 के स्थान पर हैं ।*

Note : *The following questions are for the **BLIND CANDIDATES** only, in lieu of Question No. 25.*

निम्नलिखित प्रश्नों के उत्तर लिखिए : *2+1+1=4*

(i) क्षेत्रीय सहयोग की प्रक्रिया में भारत तथा पाकिस्तान की महत्त्वपूर्ण भूमिका की व्याख्या कीजिए ।

(ii) सार्क (SAARC) का विस्तृत रूप लिखिए ।

(iii) साफ्टा (SAFTA) का विस्तृत रूप लिखिए ।

Answer the following questions :

(i) Explain the significant role of India and Pakistan in the process of regional cooperation.

(ii) Write the full form of SAARC.

(iii) Write the full form of SAFTA.

Please Visit www.ncerthelp.com For All Videos Lectures of all Subjects

Visit www.ncerhelp.com For All NCERT Solutions, CBSE Sample papers, Question, papers, Notes For Class 6 to 12

कट की व्याख्या कीजिए । 4

an Missile Crisis.

27. भारत में योजना आयोग की स्थापना कब और कैसे हुई ? यह किन उद्देश्यों की पूर्ति करना चाहता है ? *1+3=4*

When and how was Planning Commission of India set up ? What does it aim to achieve ?

28. सुरक्षा परिषद् में सुधार लाने के लिए नए स्थायी तथा अस्थायी सदस्यों के लिए प्रस्तावित किन्हीं चार मापदडों का वर्णन कीजिए । *4×1=4*

Describe any four proposed criteria for the next permanent as well as non-permanent members of the Security Council in order to improve its functioning.

29. वैश्विक निर्धनता किस प्रकार खतरे का स्रोत है ? व्याख्या कीजिए । *4*

How is global poverty a source of insecurity ? Explain.

30. उत्तरी गोलाई और दक्षिणी गोलाई के देश, किस प्रकार पर्यावरण के अलग-अलग अजेंडे के पैरोकार हैं, जैसा कि रियो सम्मेलन में खुलकर सामने आया ? व्याख्या कीजिए । *4*

How was the environmental agenda persued by global north different from that of global south as was obvious at the Rio Summit ? Explain.

31. हरित क्रान्ति क्या थी ? इसके किन्हीं दो सकारात्मक और दो नकारात्मक परिणामों का उल्लेख कीजिए । *2+2+2=6*

अथवा

राज्य पुनर्गठन आयोग का कार्य क्या था । इसकी प्रमुख सिफारिश क्या थी ? इस सिफारिश को किस प्रकार लागू किया गया ? *2+4=6*

What was the Green Revolution ? Mention any two positive and two negative consequences of the Green Revolution.

OR

What was the task of the States Reorganisation Commission ? What was its most salient recommendation ? How was the recommendation materialised ?

Please Visit www.ncerhelp.com For All Videos Lectures of all Subjects

Visit www.ncerthelp.com For All NCERT Solutions, CBSE Sample papers, Question, papers, Notes For Class 6 to 12

ग में अवरोधों को उजागर कीजिए । अमरीकी वर्चस्व की सबसे बड़ी दो कीजिए । 3+3=6

अथवा

भारत तथा बांग्लादेश के बीच आपसी सहयोग तथा असहमति के दो-दो क्षेत्रों का आकलन कीजिए । $1\frac{1}{2}\times2+1\frac{1}{2}\times2=6$

Highlight the constraints on American power. Identify any two biggest constraints to the American hegemony.

OR

Assess any two areas each of cooperation and disagreement between India and Bangladesh.

33. निम्नलिखित अवतरण को पढ़िए और उसके नीचे लिखे प्रश्नों के उत्तर दीजिए : 3×2=6

धीरे-धीरे महिला आंदोलन कानूनी सुधारों से हटकर सामाजिक टकराव के मुद्दों पर भी खुले तौर पर बात करने लगा । नवें दशक तक आते-आते महिला आंदोलन समान राजनीतिक प्रतिनिधित्व की बात करने लगा था । संविधान के 73वें और 74वें संशोधन के अंतर्गत महिलाओं को स्थानीय राजनीतिक निकायों में आरक्षण दिया गया है । इस व्यवस्था को राज्यों की विधानसभाओं तथा संसद में भी लागू करने की माँग की जा रही है । संसद में इस आशय का एक संशोधन विधेयक भी पेश किया जा चुका है । परन्तु विधेयक को अभी तक ज़रूरी समर्थन हासिल नहीं हो पाया है ।

प्रश्न :

(i) महिला आन्दोलन के दौरान उनकी दो मुख्य माँगें क्या थीं ?

(ii) भारतीय संविधान के 73वें और 74वें संशोधन के अन्तर्गत महिलाओं को मिले आरक्षण से उन्हें कौन-से दो लाभ पहुँचे ?

(iii) संसद में रखे गए महिलाओं के आरक्षण संबंधी संशोधन विधेयक को आवश्यक समर्थन क्यों नहीं मिला ? कोई दो कारण लिखिए ।

अथवा

निम्नलिखित अवतरण को पढ़िए और उसके नीचे लिखे प्रश्नों के उत्तर दीजिए : 3×2=6

कांग्रेस की हार के साथ भारत की दलीय व्यवस्था से उसका दबदबा खत्म हो गया । 1960 के दशक के अंतिम सालों में कांग्रेस के एकछत्र राज को चुनौती मिली थी, लेकिन इंदिरा गाँधी के नेतृत्व में कांग्रेस ने भारतीय राजनीति पर अपना प्रभुत्व फिर से कायम किया । नब्बे के दशक में कांग्रेस की अग्रणी हैसियत को एक बार फिर चुनौती मिली । बहरहाल इसका मतलब यह नहीं है कि कांग्रेस की जगह कोई दूसरी पार्टी प्रमुख हो गई ।

Please Visit www.ncerhelp.com For All Videos Lectures of all Subjects

Visit www.ncerthelp.com For All NCERT Solutions, CBSE Sample papers, Question papers, Notes For Class 6 to 12

दबदबे के खात्मे के साथ बहुदलीय शासन-प्रणाली का युग शुरू हुआ । कि अपने देश में अनेक पार्टियाँ चुनाव लड़ती आई हैं । हमारी संसद में हमेशा कई दलों के सांसद रहे हैं । 1989 के बाद एक नई बात देखने में आई । अब कई पार्टियाँ इस तरह उभरीं कि किसी एक-दो पार्टी को ही अधिकाँश वोट या सीट नहीं मिल पाते थे । इसका मतलब यह भी हुआ कि 1989 के बाद लोकसभा के चुनावों में कभी भी किसी एक पार्टी को पूर्ण बहुमत नहीं मिली । इस बदलाव के साथ केंद्र में गठबंधन सरकारों का दौर शुरू हुआ और क्षेत्रीय पार्टियों ने गठबंधन सरकार बनाने में महत्त्वपूर्ण भूमिका निभायी ।

प्रश्न :

(i) नब्बे के दशक में कांग्रेस के आधिपत्य को लोगों की नज़रों में कौन-सी चुनौती मिली ?

(ii) क्षेत्रीय पार्टियों ने केन्द्र में गठबन्धन सरकार बनाने में क्या भूमिका निभाई ?

(iii) गठबन्धन के नए युग में किन्हीं दो प्रमुख राजनीतिक बदलावों का उल्लेख कीजिए ।

Study the passage given below and answer the questions that follow :

Focus of the women's movement gradually shifted from legal reforms to open social confrontations. The movement made demands of equal representation to women in politics during the nineties. 73rd and 74th amendments have granted reservations to women in local level political offices. Demands for extending similar reservations in State and Central legislatures have also been made. A Constitution Amendment Bill to this effect has been proposed but has not received enough support from the Parliament yet.

Questions :

(i) During the women's movement, which were their two main demands ?

(ii) According to the 73rd and 74th amendments of the Indian Constitution, by granting reservations to women, in which two ways have they been benefitted ?

(iii) Why could the Constitution Amendment Bill regarding the reservation to the women not get enough support ? Mention any two reasons.

OR

Study the passage given below and answer the questions that follow :

The defeat of the Congress party marked the end of Congress dominance over the Indian party system. Way back in the late sixties, the dominance of the Congress party was challenged; but the Congress under the leadership of Indira Gandhi, managed to re-establish its predominant position in politics. The nineties saw yet another challenge to the predominant position of the Congress. It did not, however, mean the emergence of any other single party to fill in its place.

Please Visit www.ncerthelp.com For All Videos Lectures of all Subjects

Visit www.ncerthelp.com For All NCERT Solutions, CBSE Sample papers, Question papers, Notes For Class 6 to 12

an an era of multi-party system. To be sure, a large al parties always contested elections in our country. Our Parliament always had representatives from several political parties. What happened after 1989 was the emergence of several parties in such a way that one or two parties did not get most of the votes or seats. This also meant that no single party secured a clear majority of seats in any Lok Sabha election held since 1989. This development initiated an era of coalition governments at the Centre, in which regional parties played a crucial role in forming ruling alliances.

Questions :

(i) In the nineties, what did people see as a challenge to the predominant position of the Congress ?

(ii) What crucial role did the regional parties play in forming coalition governments at the Centre ?

(iii) Mention any two political changes during the new era of coalition governments.

34. पूर्व सोवियत संघ के विघटन के किन्हीं छः कारकों का परीक्षण कीजिए । *6×1=6*

अथवा

"गुट-निरपेक्ष आन्दोलन अब अप्रासंगिक हो गया है ।" क्या आप इस कथन से सहमत हैं ? अपने उत्तर के समर्थन में कोई तीन उपयुक्त तर्क दीजिए । *3×2=6*

Examine any six factors which led to the disintegration of the former Soviet Union.

OR

"Non-aligned Movement has become irrelevant today." Do you agree with this statement ? Give any three suitable arguments to support your answer.

35. 1970 के दशक में भारत की कार्यपालिका एवं न्यायपालिका के बीच किन्हीं तीन विवादों की व्याख्या कीजिए । *3×2=6*

अथवा

1970 के दशक के प्रारम्भ में, प्रधान मन्त्री इंदिरा गाँधी की सरकार किन कारणों से लोकप्रिय हुई ? *6*

Explain any three controversies between the executive and the judiciary of India in 1970s.

OR

What were the factors which led to the popularity of Prime Minister Indira Gandhi's Government in the early 1970s ?

Please Visit www.ncerhelp.com For All Videos Lectures of all Subjects